1. Vereinfachen Sie so weit wie möglich:

$$r^{\frac{3}{4}} \cdot s^{-\frac{1}{3}} \cdot s^{-\frac{1}{2}} \cdot r^{\frac{5}{12}} \cdot s^{\frac{5}{6}} \cdot r^{-\frac{2}{3}} = ?$$

Lösung:

2. Vereinfachen Sie so weit wie möglich:

$$\frac{\left(a^{\frac{3}{2}}\right)^{-1} \cdot \sqrt[6]{a^5}}{\left(a^{\frac{2}{3}}\right)^{-1}} = ?$$

Lösung:

3. Vereinfachen Sie so weit wie möglich:

$$\sqrt[5]{\sqrt[2]{w^5}} + \sqrt[4]{\sqrt[3]{w^6}} = ?$$

Lösung:

4. Vereinfachen Sie so weit wie möglich:

$$\frac{8a^{2x+6}}{24a^{2x-6}} = ?$$

Lösung:

5. Vereinfachen Sie so weit wie möglich:

$$t+2s-\{-[-(-2t-s)-5]-s\}-t=?$$

Lösung:

6. Vereinfachen Sie so weit wie möglich:

$$\frac{12un\cdot(u+b)}{5bx}:\frac{4cn}{20b}:\frac{3ux+3bx}{5x}:15u=?$$

Lösung:

7. Vereinfachen Sie so weit wie möglich:

$$\frac{\frac{2b}{b-3}-\frac{b}{b+4}}{\frac{b+11}{b^2+b-12}}=?$$

Lösung:

8. Vereinfachen Sie so weit wie möglich:

$$\frac{\sqrt[3]{a^2}\cdot a^{\frac{5}{6}}}{\sqrt{a^3}}=?$$

Lösung:

9. Vereinfachen Sie so weit wie möglich:

$$\frac{d^2c^{-4}}{4a^2b^{-6}} \div \frac{d^3c^3}{12a^3b^{-8}} = ?$$

Lösung:

10. Vereinfachen Sie so weit wie möglich:

$$\sqrt[5]{\sqrt{3}-1} \cdot \sqrt[5]{\sqrt{3}+1} = ?$$

Lösung:

11. Vereinfachen Sie so weit wie möglich:

$$\left(\frac{a^2}{x^3}\right)^{-2} \cdot \left(\frac{2x^2}{5a^3}\right)^{-1} \cdot 2ax^{-4} = ?$$

Lösung:

12. Vereinfachen Sie so weit wie möglich:

$$\frac{\frac{a}{b} - \frac{x}{y}}{\frac{a}{b} + \frac{x}{y}} = ?$$

Lösung:

13. Vereinfachen Sie so weit wie möglich:

$$\left[\left(\frac{2x}{4} \div \frac{1}{3}\right) \div \frac{x}{5}\right] \div 4a = ?$$

Lösung:

14. Lösen Sie nach x auf:

$$\frac{40}{3x+4} = \frac{14}{38-2x}$$

Lösung:

15. Lösen Sie nach x auf:

$$\frac{2a}{x+1}+b=\frac{2b}{x+1}+a$$

Lösung:

16. Lösen Sie nach x auf:

$$\frac{6}{x+2}+\frac{1}{2x-6}-\frac{5}{6x-18}=\frac{4}{x+2}$$

Lösung:

17. Lösen Sie nach x auf:

$$\frac{3x-5}{x-1}-\frac{2x-5}{x-2}=1$$

Lösung:

18. Lösen Sie die Klammern auf und fassen Sie zusammen:

$$50a-\left\{5a-9a+7-3\cdot\left[18a-\left(9a+3\right)-\left(32a-15\right)\right]\right\}=?$$

Lösung:

19. Lösen Sie die Klammern auf und fassen Sie zusammen:

$$\frac{3a}{2}-\left\{-\left[\frac{2a}{4}+\left(\frac{c}{4}-\frac{3a}{3}\right)-\left(\frac{c}{2}+\frac{b}{3}\right)+\frac{c}{12}\right]+2b\right\}=?$$

Lösung:

20. Lösen Sie die Klammern auf und fassen Sie zusammen:

$$1-(-a)\cdot\left\{1-(-a)\cdot\left[1-(-a)\right]\cdot\left(1-a^2\right)-(-a)\right\}=?$$

Lösung:

21. Lösen Sie die folgende Gleichung:

$$10^{1'000} \cdot 0{,}001 \cdot \frac{1}{10} \cdot 10^{-56} = 10^{?}$$

Lösung:

22. Berechnen Sie:

$$21x^2y + 35xy - 7y : (7xy) = ?$$

Lösung:

23. Berechnen Sie:

$$\left(21m^3 - 32m^2n - 3mn^2 + 10n^3\right) : \left(3m - 2n\right) = ?$$

Lösung:

24. Berechnen Sie:

$$\left(2z^3 - 18z^2 + 33z - 35\right) : \left(z - 7\right) = ?$$

Lösung: